Methoden der Stofftrennung

Aufgabe

Die Bilder im Folgenden stellen vier verschiedene Methoden der Stofftrennung dar. Ordne diesen die folgenden Begriffe zu:

Extrahieren	Filtrieren	Sedimentieren	Dekantieren

Beschrifte dann die Abbildungen. Verwende hierfür die angeführten Fachbegriffe. (Diese können auch mehrfach verwendet werden):

Überstand – Ölphase – Scheidetrichter – Hahn – Trichter – Stoffgemisch mit Extraktionsmittel – Sediment – Filterpapier – Suspension – Filtrat – wässrige Phase – Rückstand – Extrakt

1.

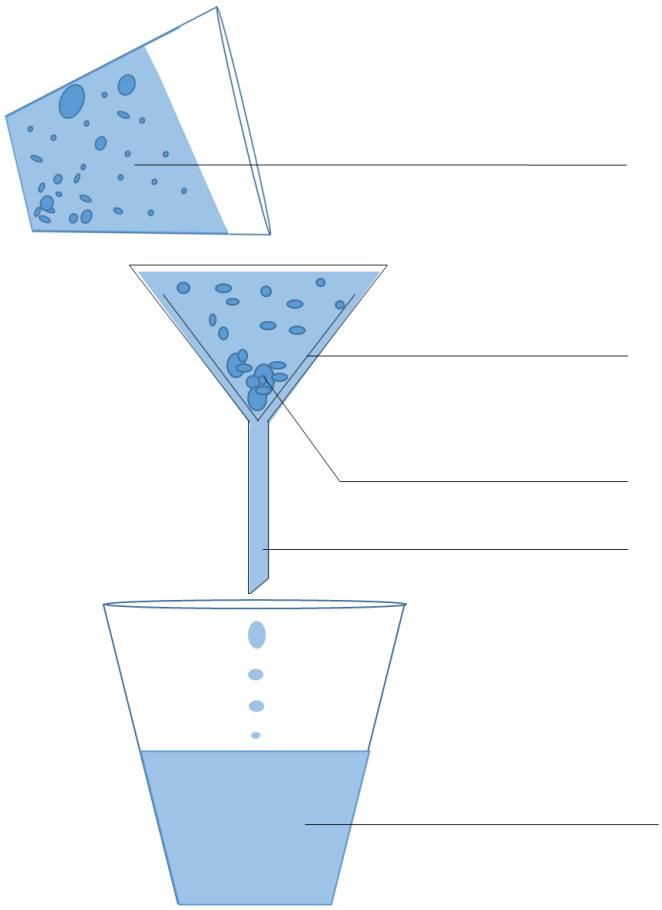

© Siemens Stiftung 2019. Inhalt lizenziert unter CC BY-SA 4.0 international

2.

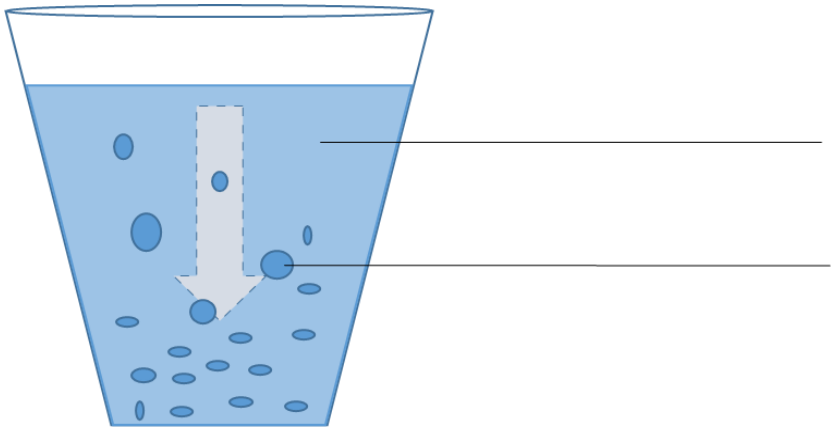

3.

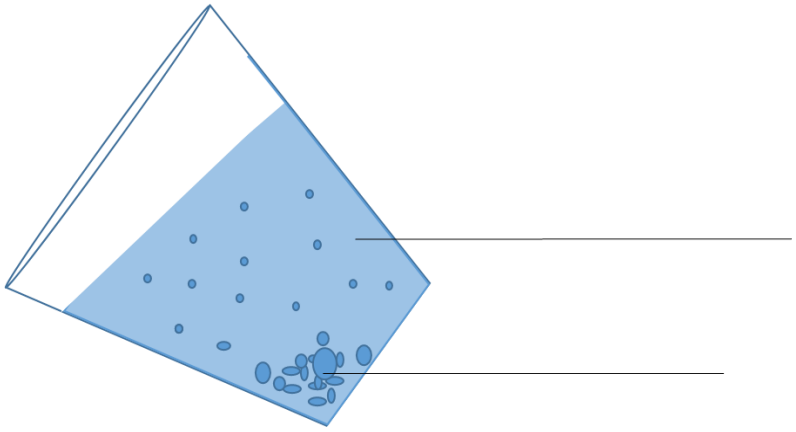

© Siemens Stiftung 2019. Inhalt lizenziert unter CC BY-SA 4.0 international

4.

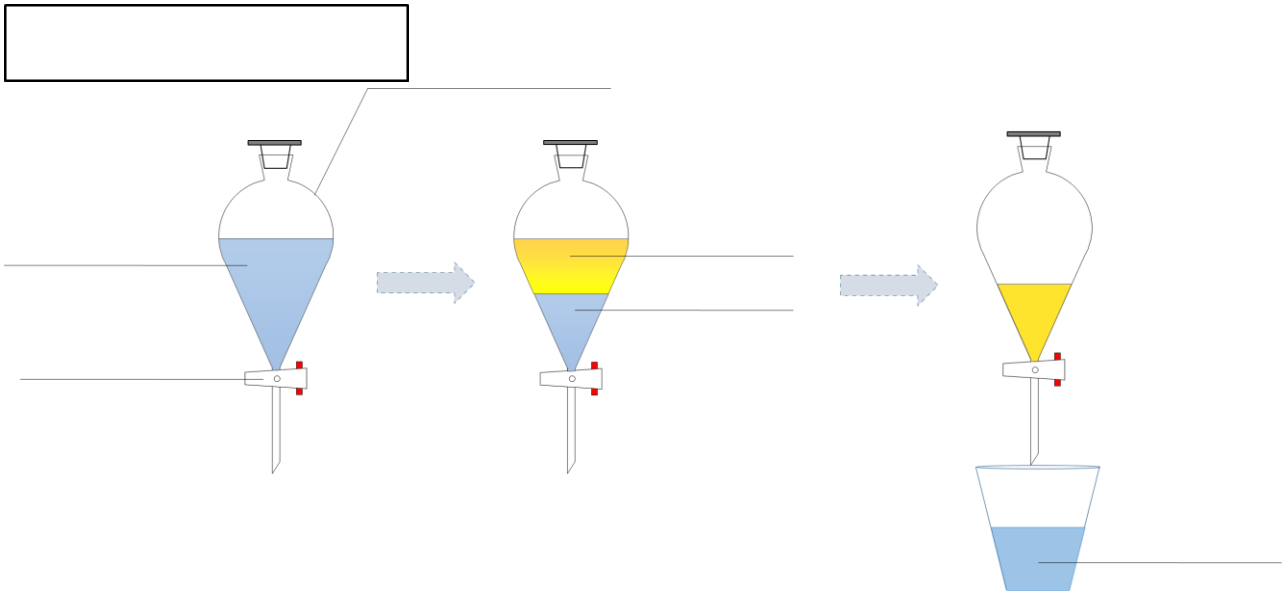

Zusatzfrage:

Nenne drei weitere Trennverfahren:

1. _____

2. _____

3. _____

© Siemens Stiftung 2019. Inhalt lizenziert unter CC BY-SA 4.0 international